綜合練習四

港澳盃常見考點打卡活動

（建議時間：十五分鐘）

姓名：_____

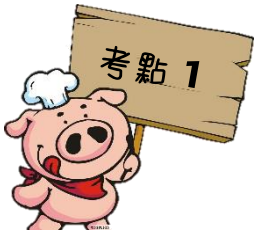

需要多少隻小狗才下面天秤的右方使它平衡。

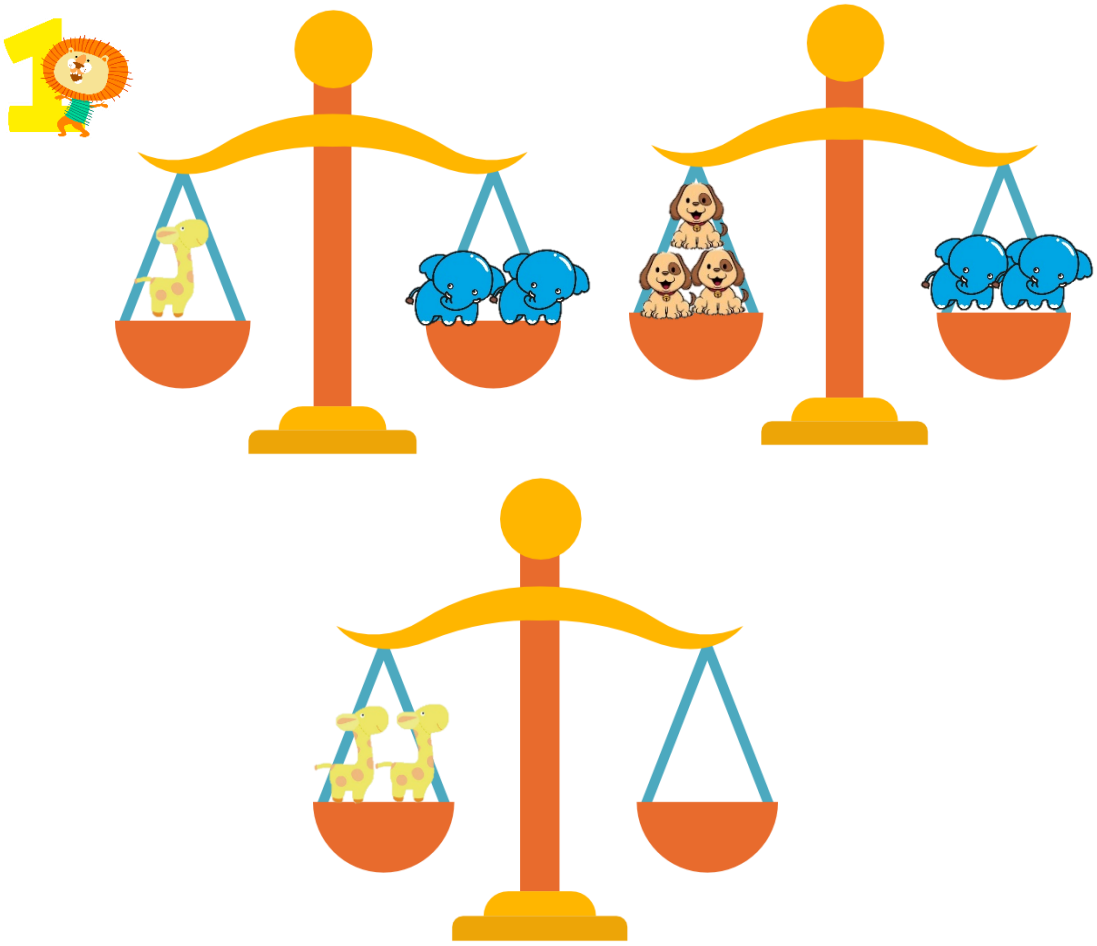

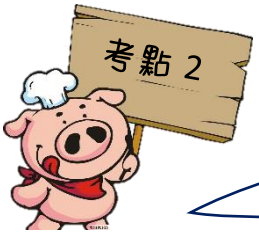

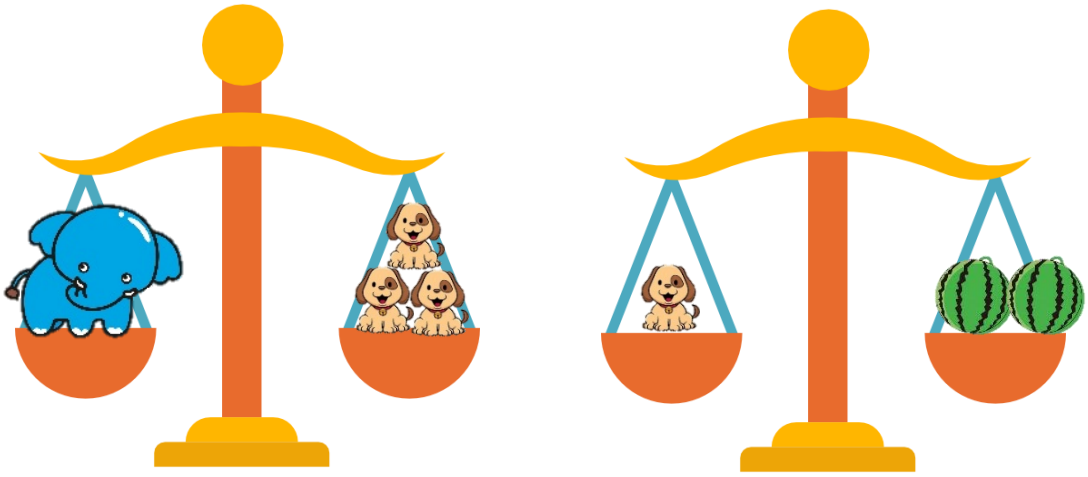

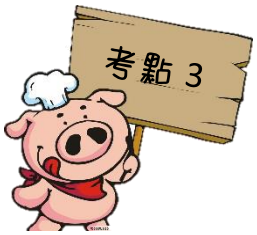

觀察兩個天平，問一隻大笨象的重量相等於多少個西瓜的重量？

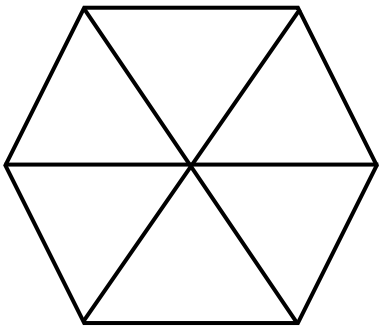

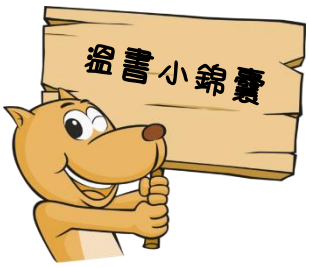

下圖共有多少個三角形？

這份綜合練習是覆蓋了

第四份練習(羅輯推理能力練習二)

第五份練習(空間想像能力練習一）喔!